1.

2<u>8</u>5

2.

96<u>3</u>

3.

<u>4</u>92

4.

3<u>2</u>6

5.

78<u>5</u>

6.

<u>1</u>04

7.

8<u>2</u>7

8.

<u>6</u>62

https://www.pinterest.se/lenasundqvist9/mitt-eget-skolmaterial-my-teaching-material/

9.

599

10.

638

11.

982

12.

263

13.

849

14.

472

15.

155

16.

789

https://www.pinterest.se/lenasundqvist9/mitt-eget-skolmaterial-my-teaching-material/

Namn:_____

Klass:_____

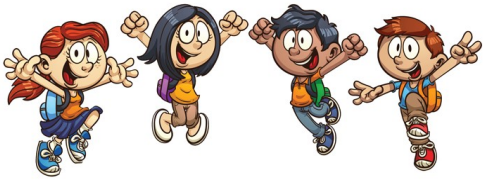

	Är talet jämnt eller udda?	Är talet större än/mindre än 500? > eller < ?	Vilket värde har den understrukna siffran?	Vad får du om hundratalssiffran och entalssiffran byter plats?	Dela upp talet	Vilket tal kommer närmast före?	Vilket tal kommer närmast efter?
Ex. 629	Udda	> 500	600	926	600+20+9	628	630
1.							
2.							
3.							
4.							
5.							
6.							
7.							
8.							
9.							
10.							
11.							
12.							
13.							
14.							
15.	.						
16.							

https://www.pinterest.se/lenasundqvist9/mitt-eget-skolmaterial-my-teaching-material/